


RACÓ MATEMÀTIQUES

ANIMEU-VOS AMB AQUETS ENIGMES,
A CALFAR-SE EL CAP!!:

ENIGMA NÚMERO 1:

Quina és la silueta correcta?



ENIGMA NÚMERO 2:

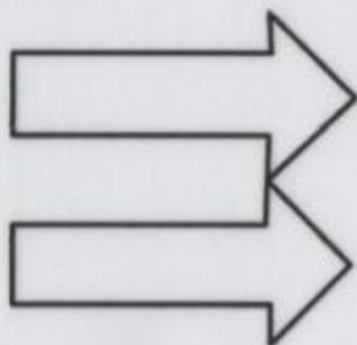
QUIN NÚMERO FALTA ?



ENIGMA NÚMERO 3:


LES FLETXES

A veure si pots fer una tercera fletxa de la mateixa mida que les altres dues afegint només dues línies rectes.



ENIGMA NÚMERO 4:

MARIA I JOAN

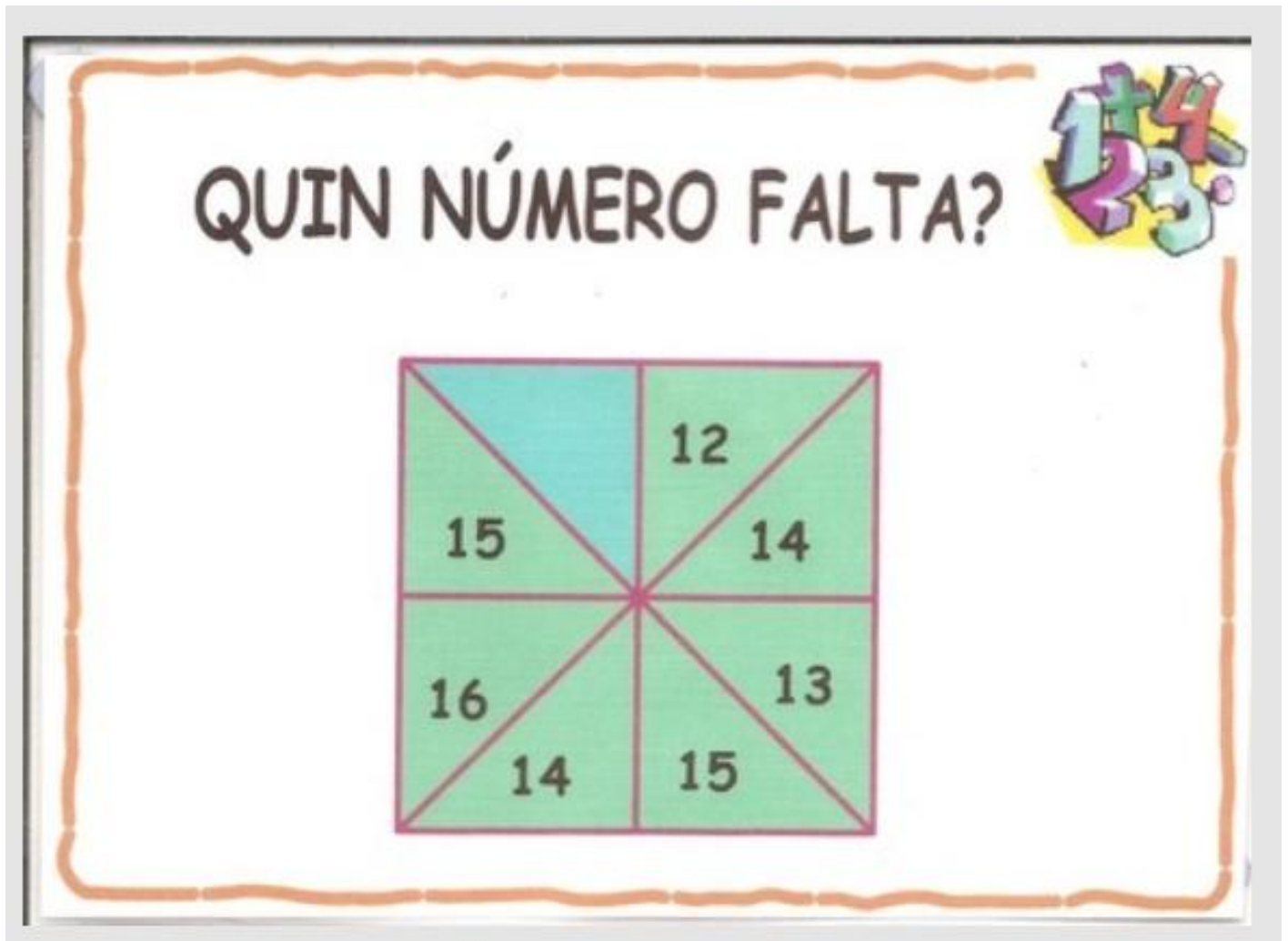


Maria té un germà anomenat Joan.
Joan té tants germans com germanes.
Maria té el doble de germans que de
germanes.



Quants nois i noies hi ha a la família?

ENIGMA NÚMERO 5:



**PRONTE VOS ENVIAREM LES SOLUCIONS
I PODREU COMPROBAR SI HO HEU
ENCERTAT! SORT!**